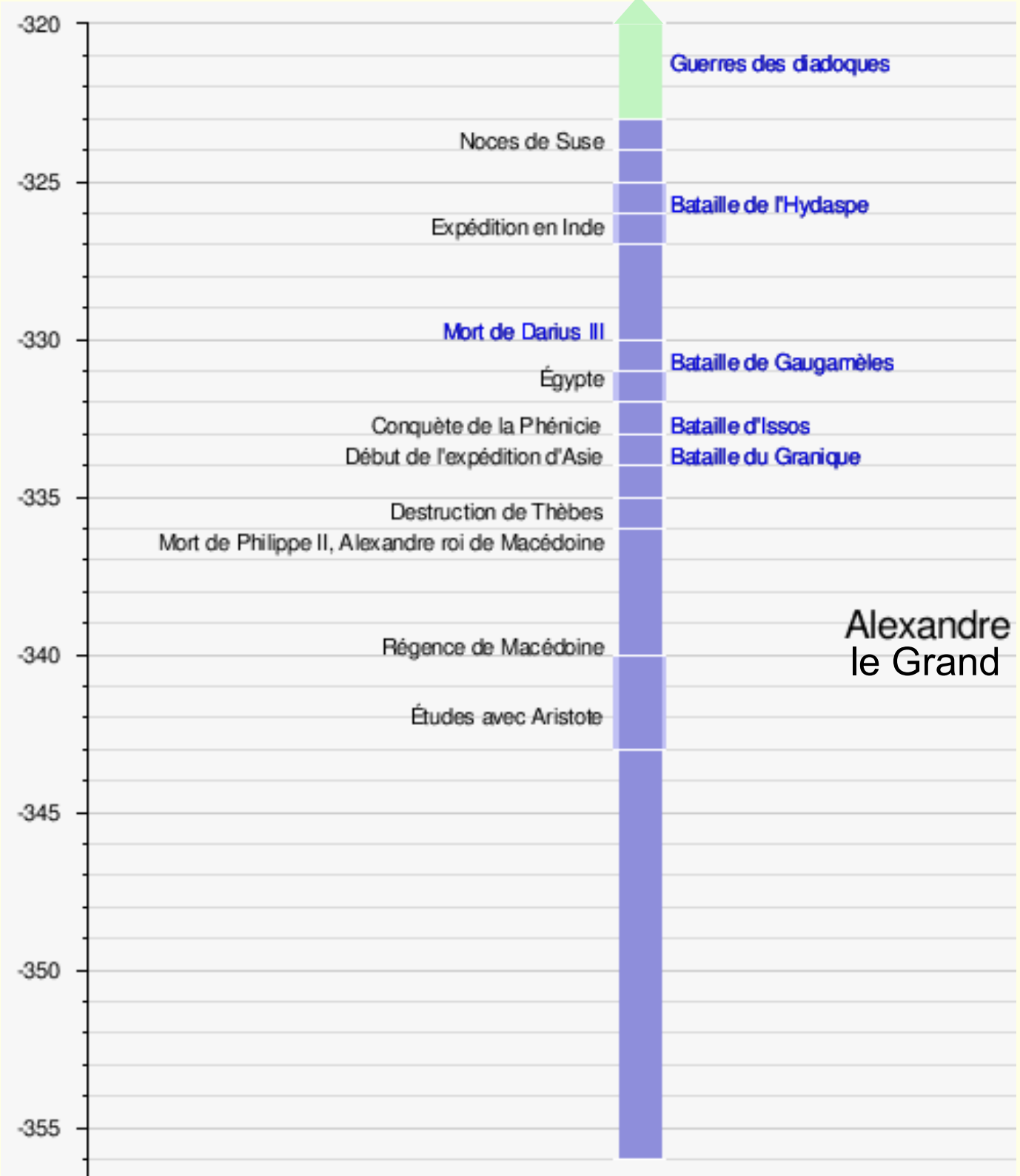

13a

Se repérer dans le temps

Quelle est la nature de ce document ?

Comment le lire ?

Alexandre le Grand (5’19 min)

A. MESNIER

13b

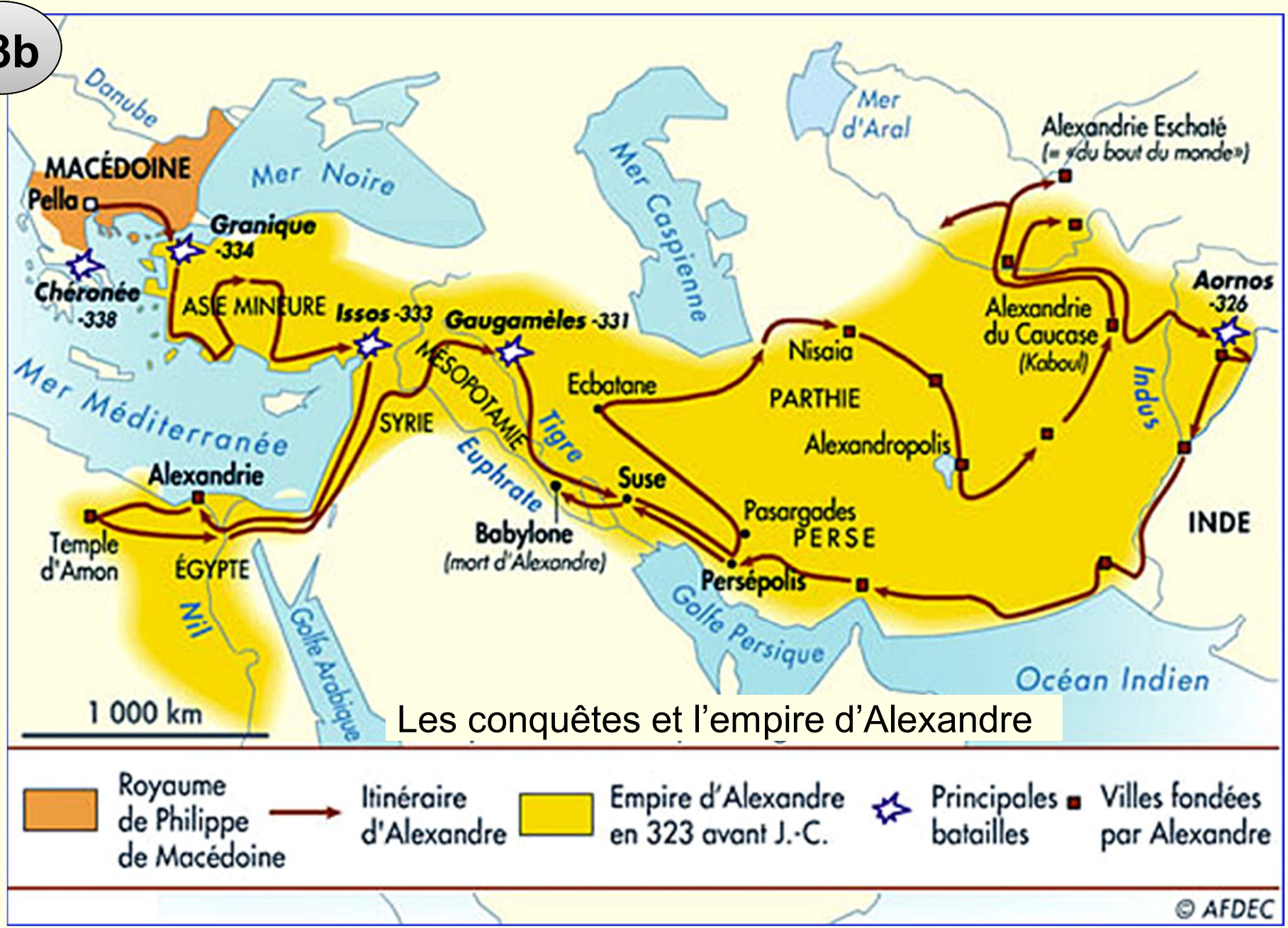

Identifiez les points de départ et d'arrivée ? Combien de temps ?
Qu'a-t-il fait sur son chemin ?

A. MESNIER

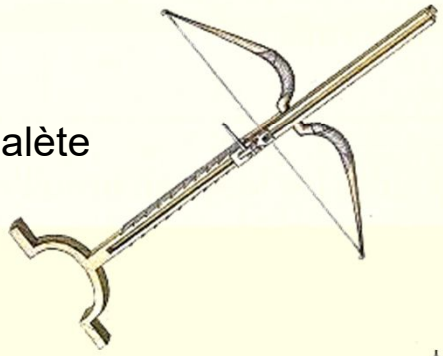

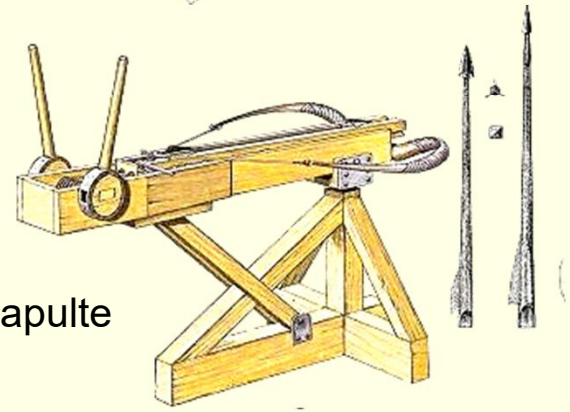

13c

▲ **Phalange macédonienne** (reconstitution).
Les soldats pointent vers l'ennemi de lourdes lances, les sarisses, longues de 5,50 mètres.

Comment les troupes d'Alexandre ont-elles pu progresser si rapidement et efficacement ?

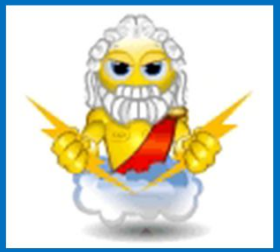

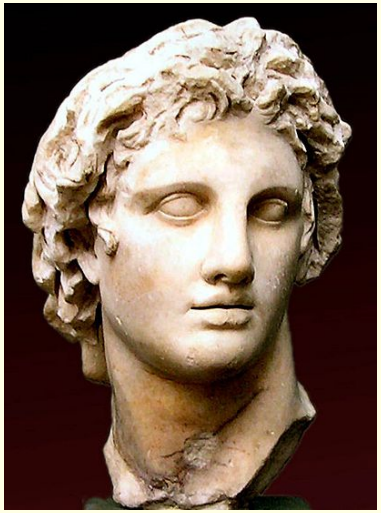

13d

Tâche complexe

Zeus veut s'entretenir avec Alexandre, il demande à son administration sa fiche-tablette, afin de réviser un peu avant de le rencontrer. Mais les fonctionnaires olympiens ont perdu la fiche-tablette, ils redoutent les foudres de Zeus. Pouvez-vous les aider à la graver rapidement ?

Archives de l'Olympe

Statue d'identité:

NOM : _____ _____

Naissance en _____ à _____

Parents : _____ _____ _____

Taille : _____ _____

Professions : _____

_____

Moyen de transport : _____

Famille : _____

_____

Fan de : _____ Elève de : _____

Décès en _____ à _____

Tombeau à _____

A. MESNIER