2a

Le monde grec, une civilisation de cités

Utiliser différents langages ET décrire

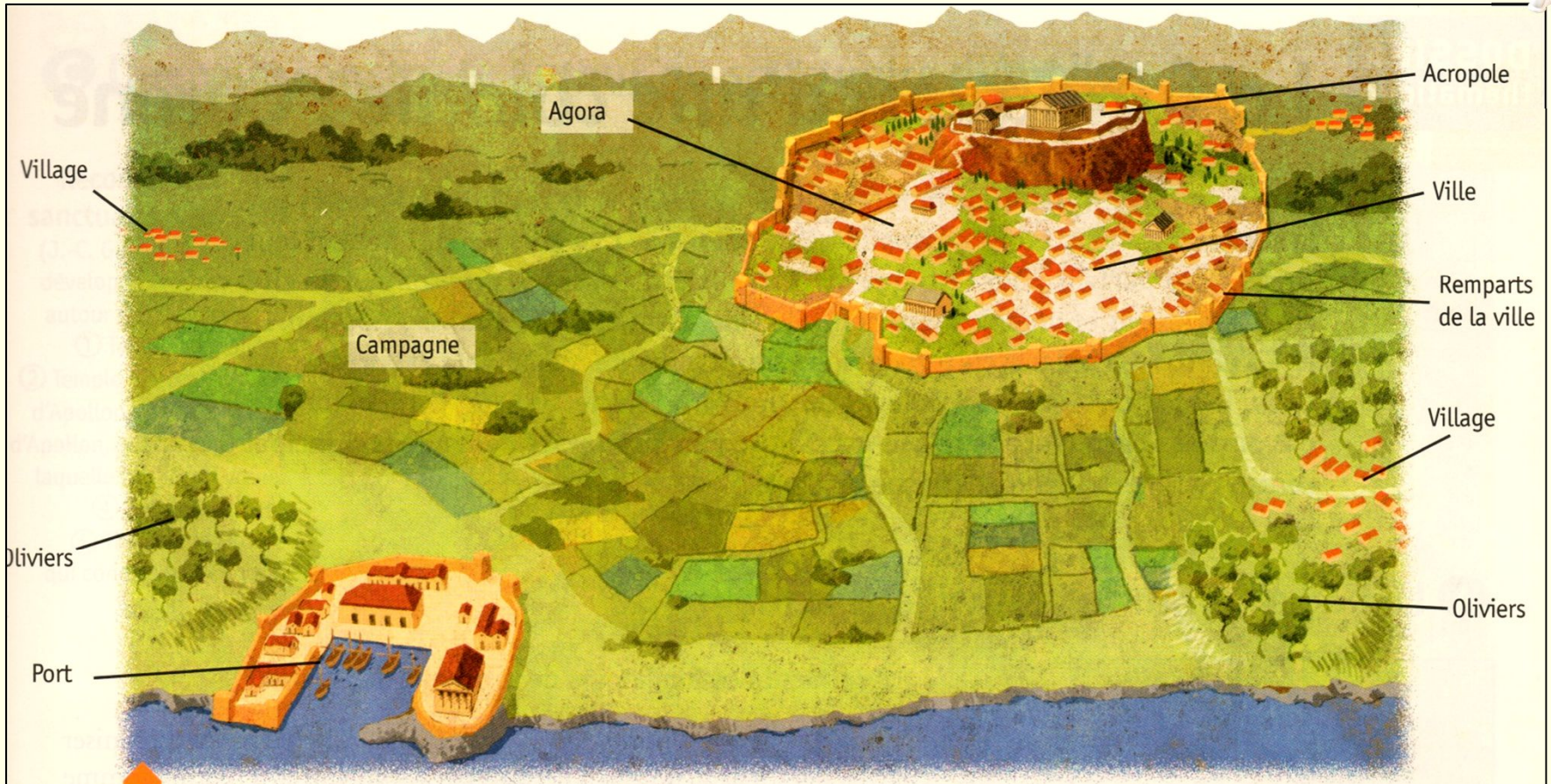

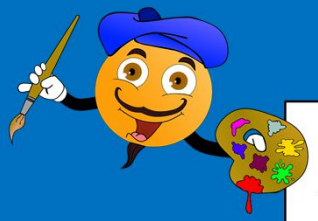

2 La cité grecque : un territoire organisé.

1) Quelle est la nature de ce document ?

2) Quel en est le sujet ?

3) DECRIVEZ le contenu de ce document.

A. MESNIER

2b

Utiliser différents langages

ET suivre une consigne

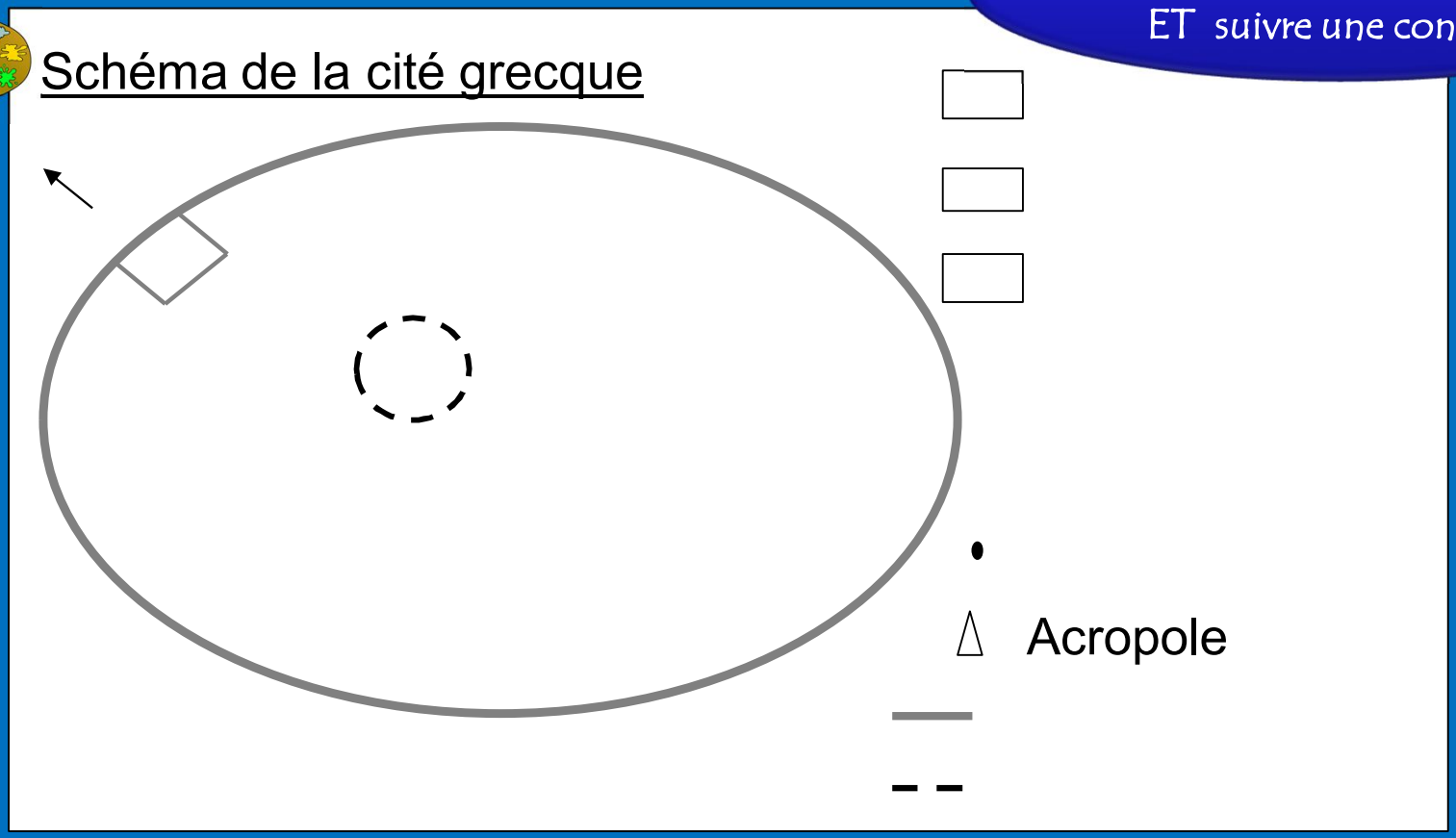

Transposons toutes les informations que nous avons recueillies sur un schéma

A. MESNIER

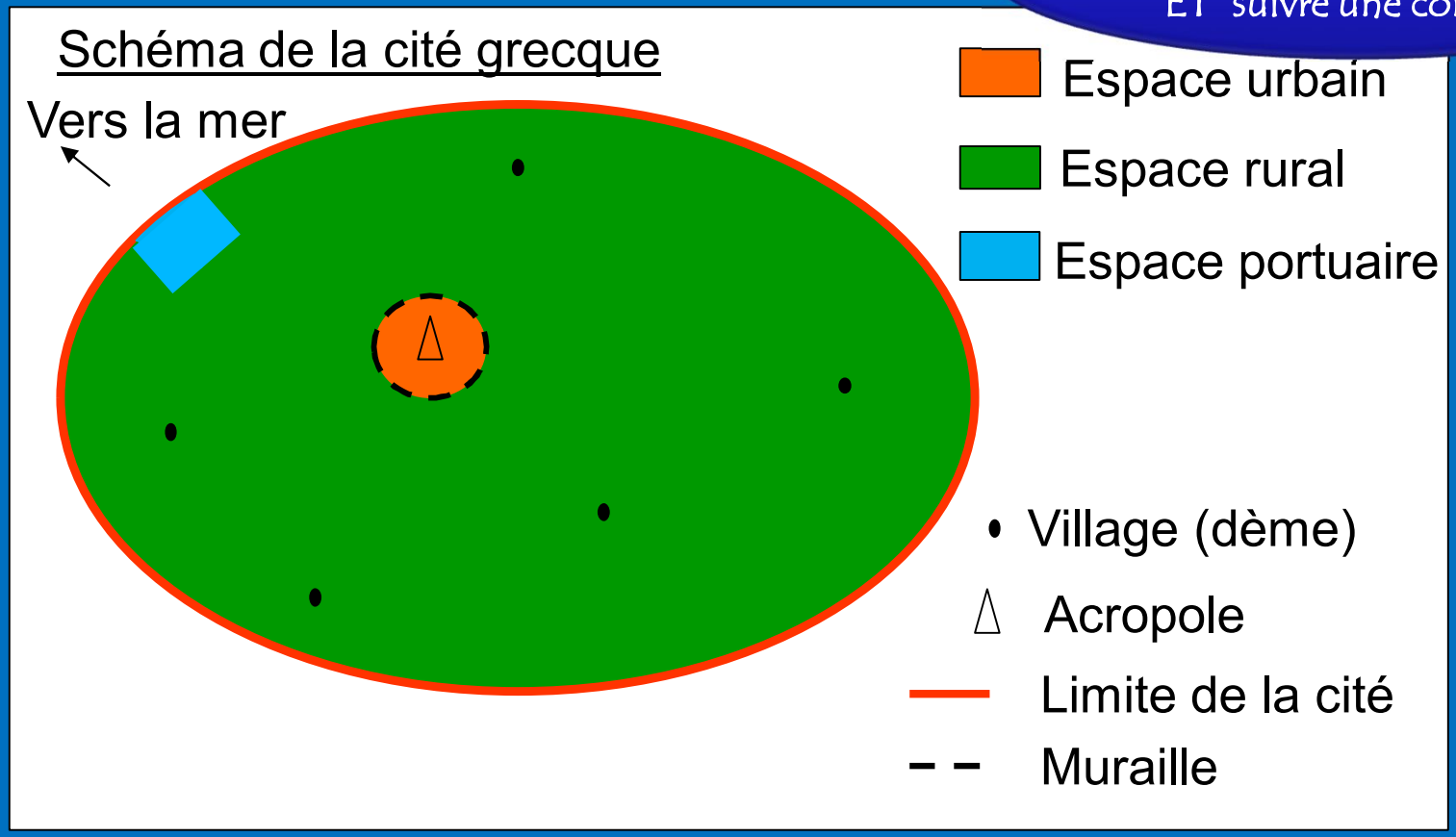

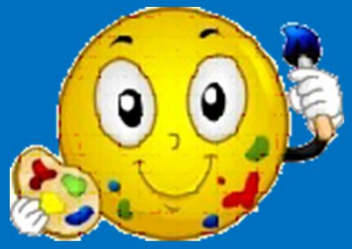

2c

Utiliser différents langages

ET suivre une consigne

A. MESNIER